


きょうのひにち ____ がつ ____ にち ____ ようび

かずをかぞえてみよう

したのえをみて、かずをかぞえて
() になかにすうじをかきましょう。



Counting practice area containing the following items:

- 2 rabbits
- 3 umbrellas
- 3 cats
- 5 bows
- 5 cars

Blank parentheses for writing the counts:

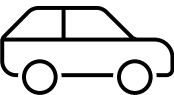




() () () () ()

() ()

こたえ きょうのひにち ____ がつ ____ にち ____ ようび

かずをかぞえてみよう

したのえをみて、かずをかぞえて
() になかにすうじをかきましょう。

( 5) ( 3) ( 5)
( 3) ( 2)